Modelo de evaluación diagnóstica para 2º. grado

Nombre y apellido: _____ Paralelo: _____ Fecha: _____

1.

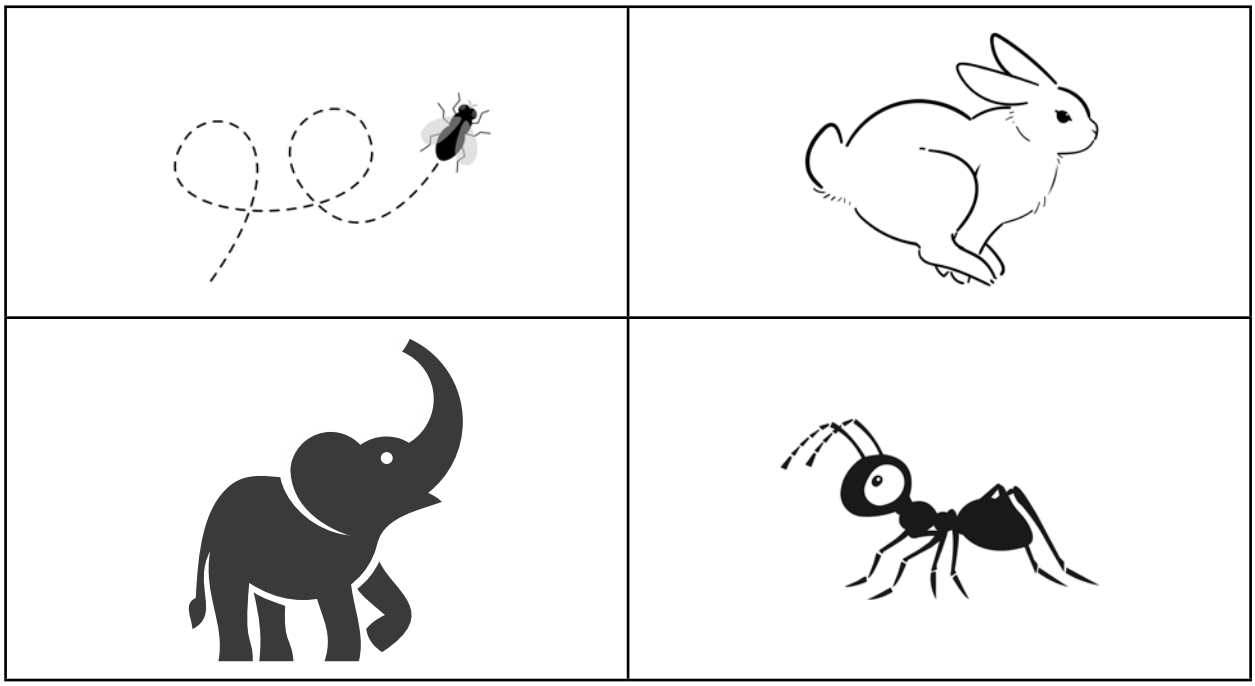

Encierra el animal más pequeño y que no vuela.

2.

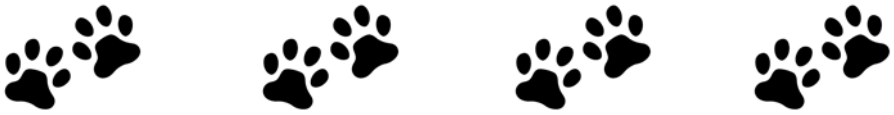

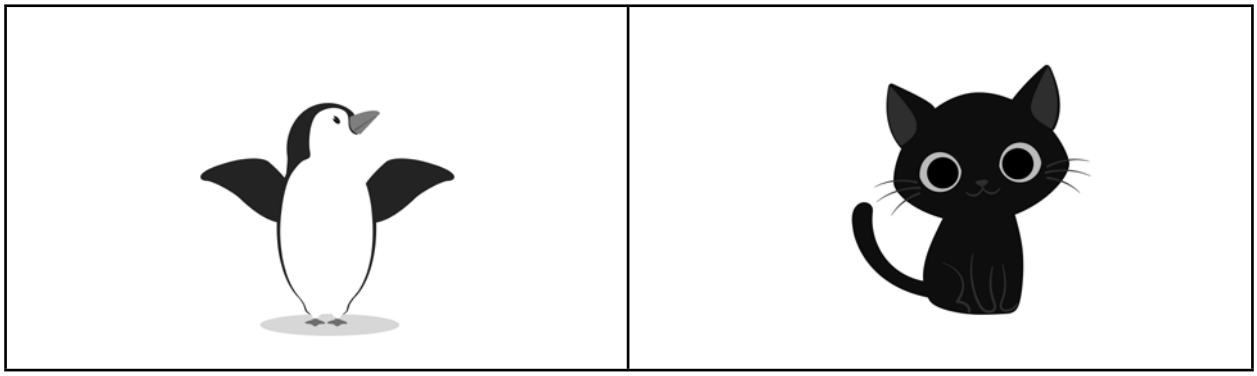

Selecciona el animal que dejó estas huellas.

3.

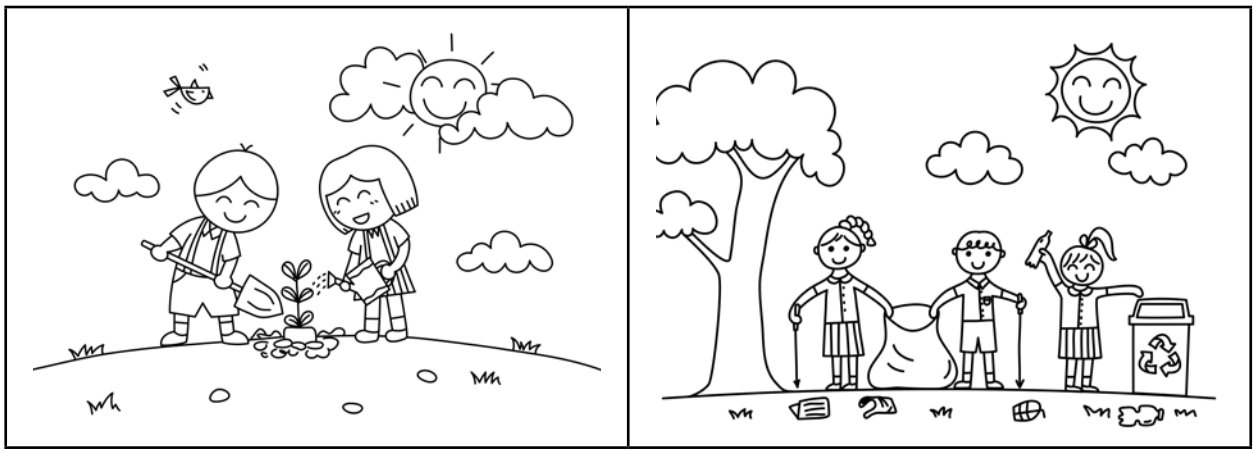

Colorea la imagen de los niños que cuidan las plantas.

4. Selecciona la respuesta correcta.

• ¿Cómo se llaman los animales que son muy pequeños y viven en la tierra y en las plazas?

a) Plantas ◯

b) Insectos ◯

c) Pájaros ◯

• ¿Qué parte del cuerpo tienen las hormigas que les ayuda a sujetar su alimento?

a) Patas largas ◯

b) Antenas ◯

c) Boca con pinzas ◯

5.

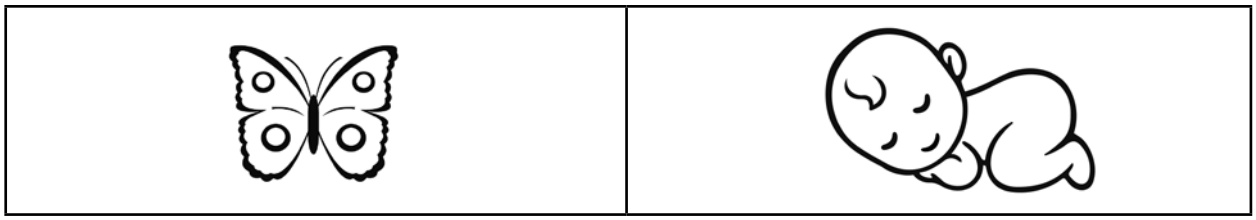

Pinta el animal que nace de un huevo.

6. Dibuja una parte del cuerpo humano.